Les droites tracées sont-elles des axes de symétrie ? Répondre par oui ou non.

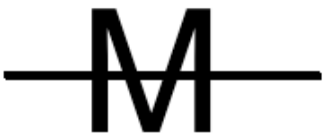	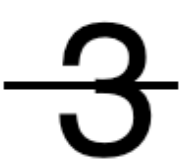	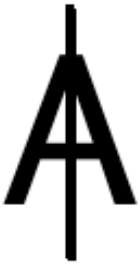	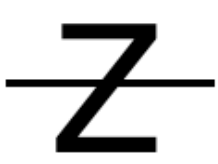	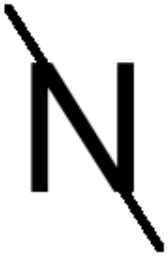

Les droites tracées sont-elles des axes de symétrie ? Répondre par oui ou non.

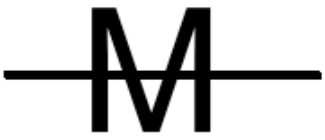	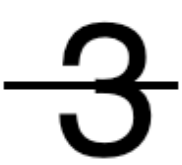	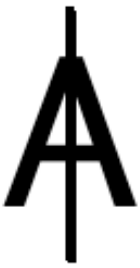	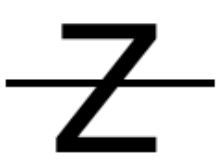	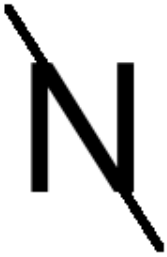

Les droites tracées sont-elles des axes de symétrie ? Répondre par oui ou non.

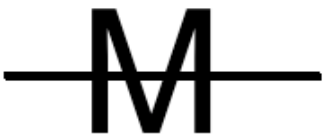	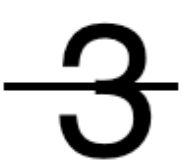	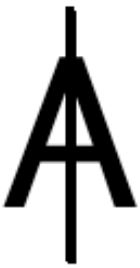	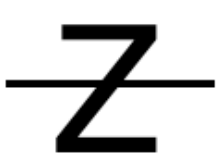	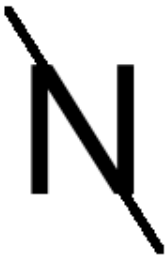

Les droites tracées sont-elles des axes de symétrie ? Répondre par oui ou non.

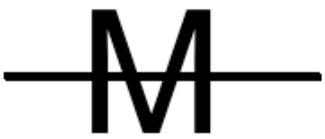	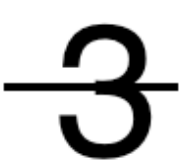	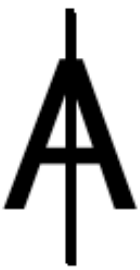	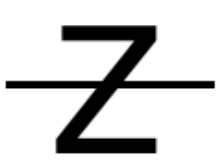	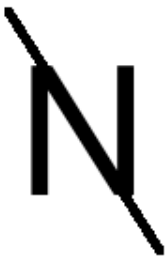